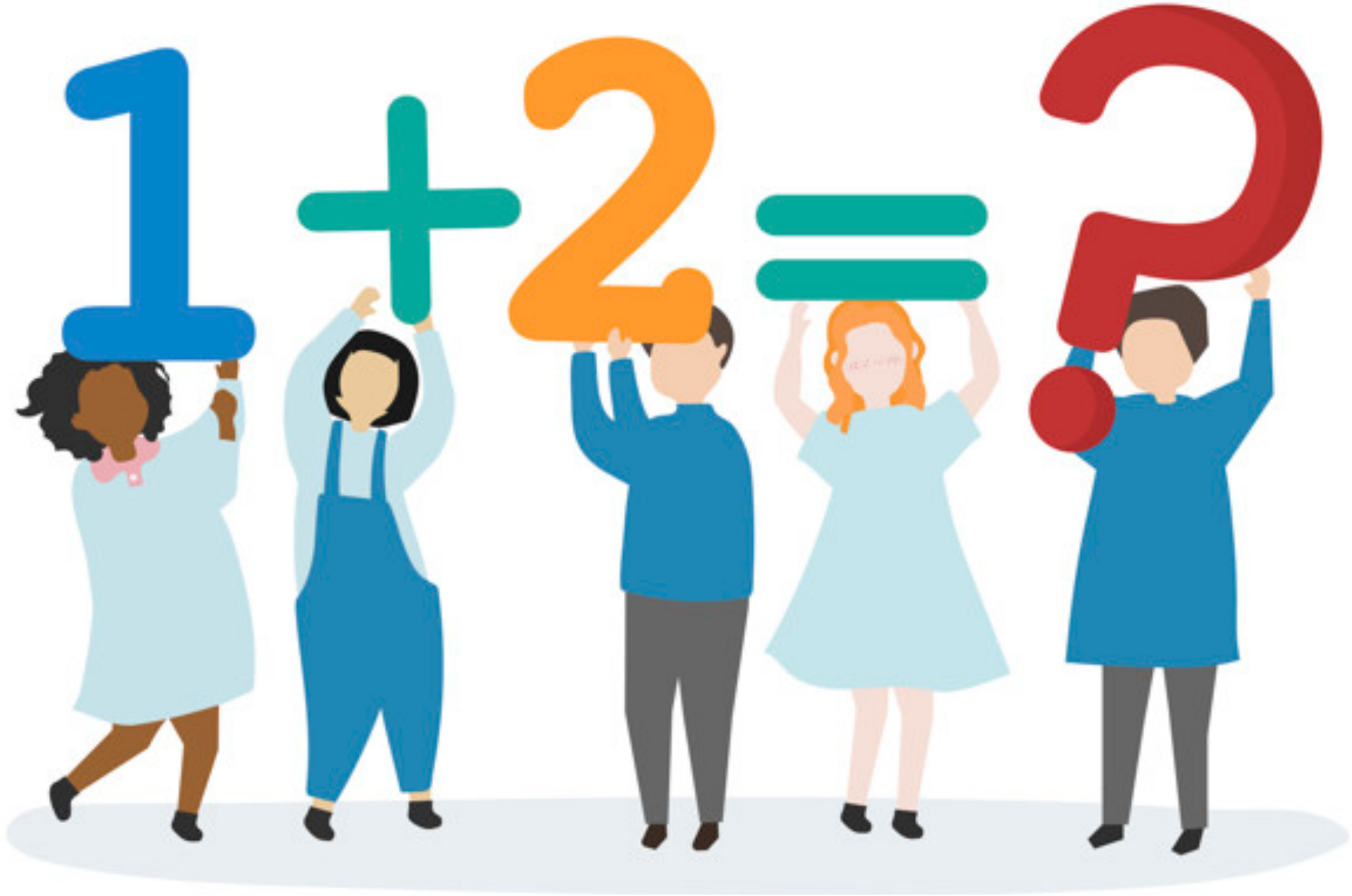

Lógica-Matemática

Cuaderno de trabajo

27 de mayo

Clase 5 años - Tutora Sabina

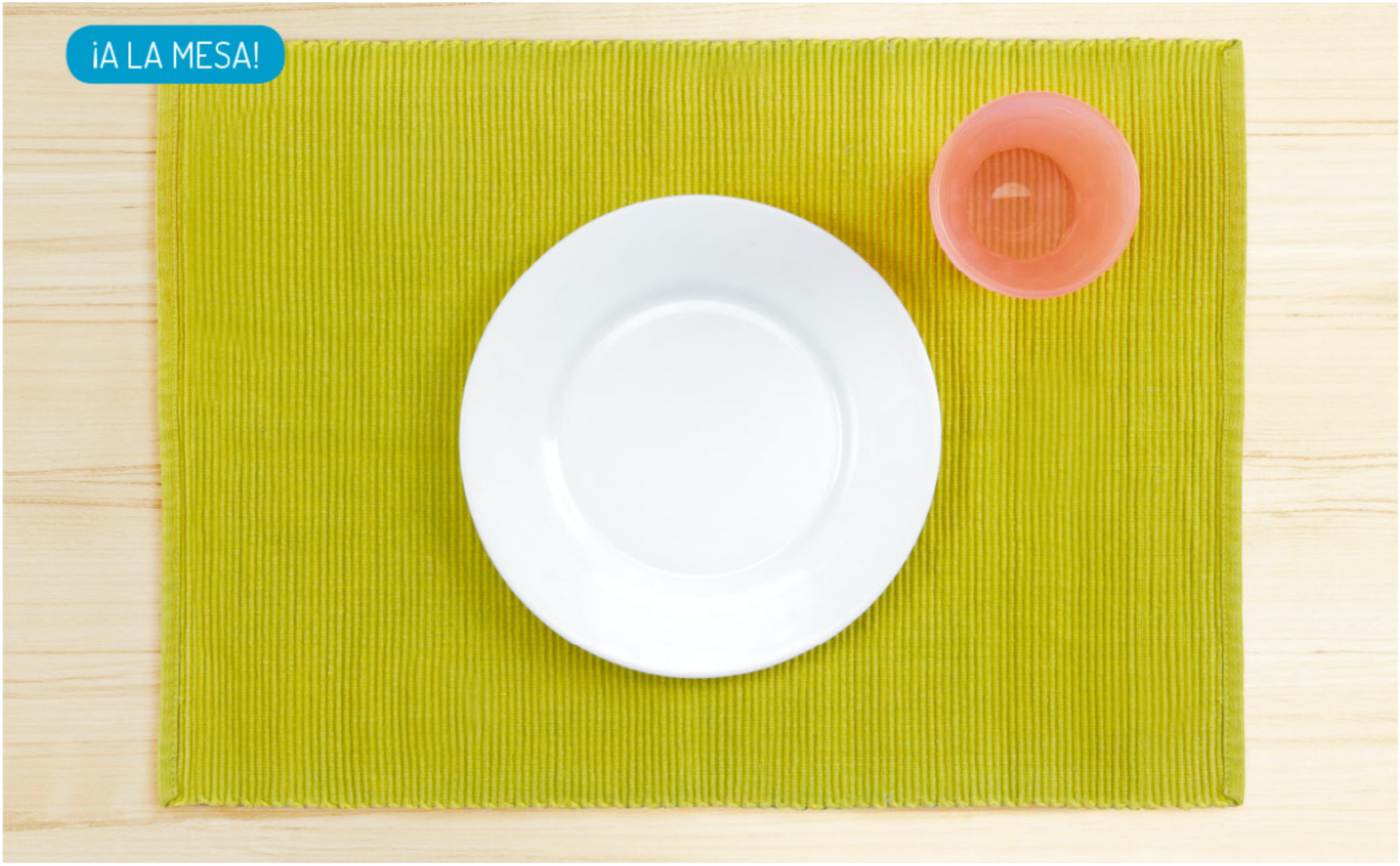

Dibuja un cuchillo a la derecha del plato y un tenedor a la izquierda. Después, dibuja tu comida favorita en el plato.

¡A COMPRAR ROPA!

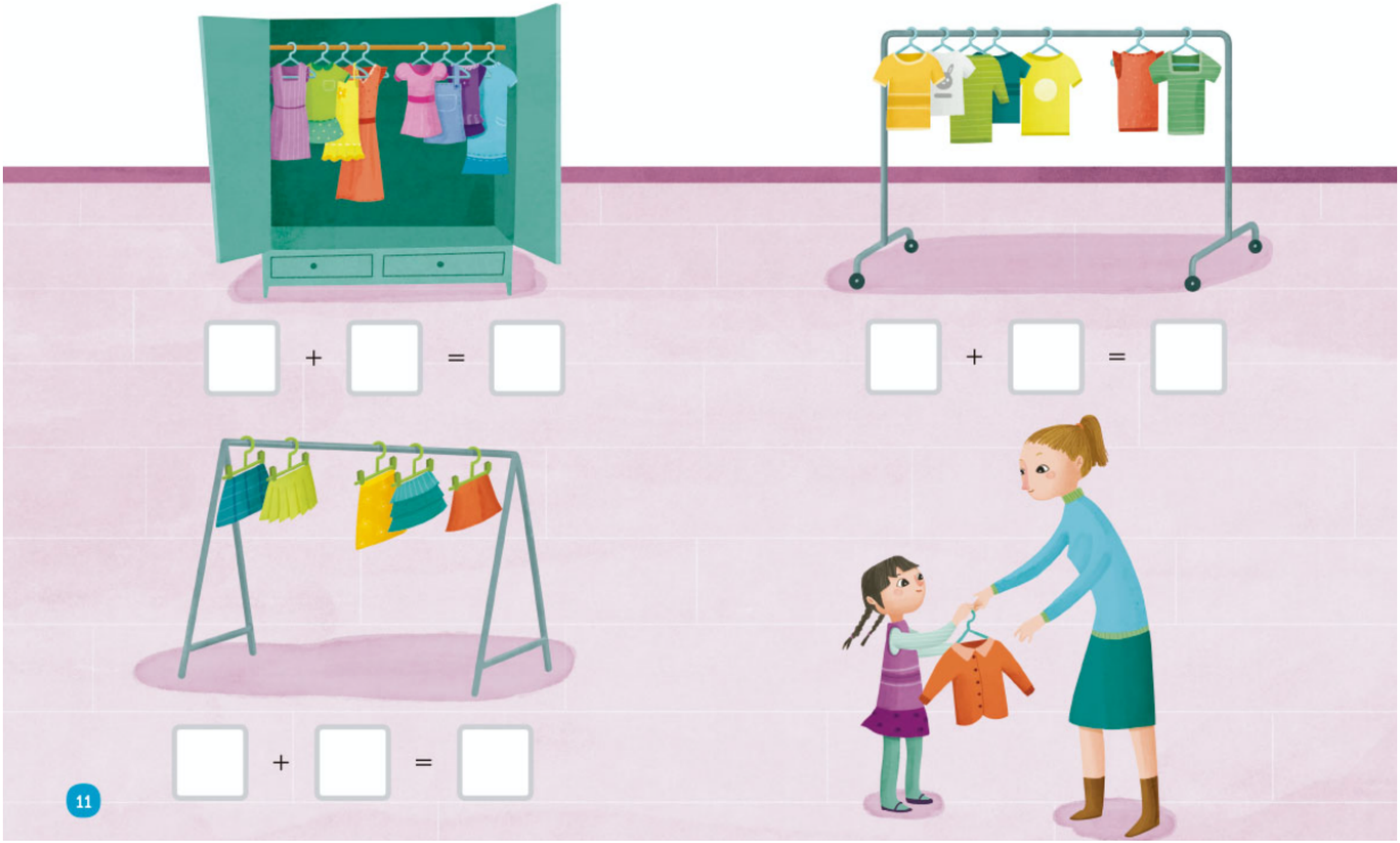

¿Cuánta ropa hay colgada en cada una de las barras? Escribe y calcula.

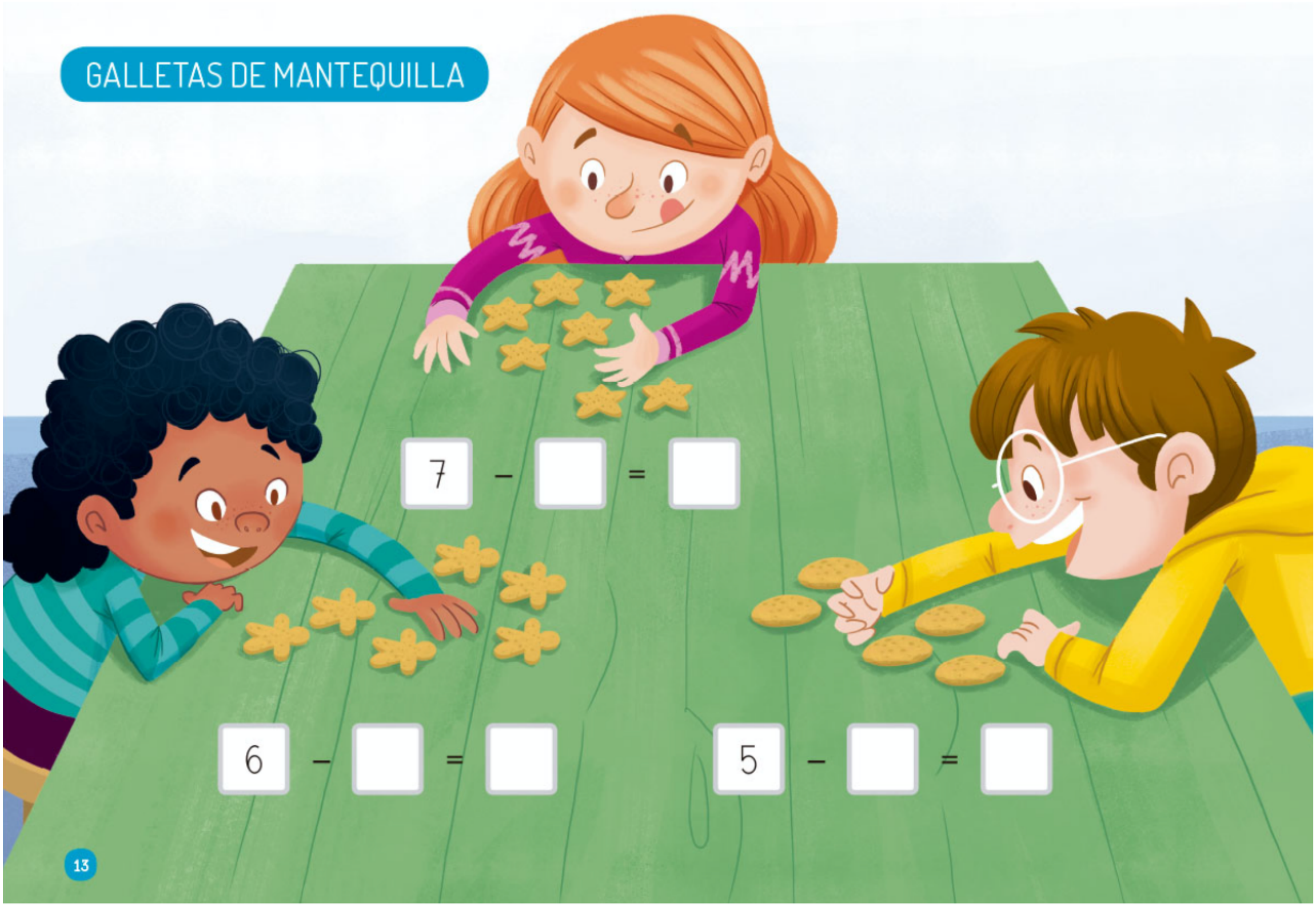

¿Cuántas galletas le quedarán a cada uno después de comerse las que están cogiendo? Escribe y calcula.

PASEANDO POR EL PARQUE

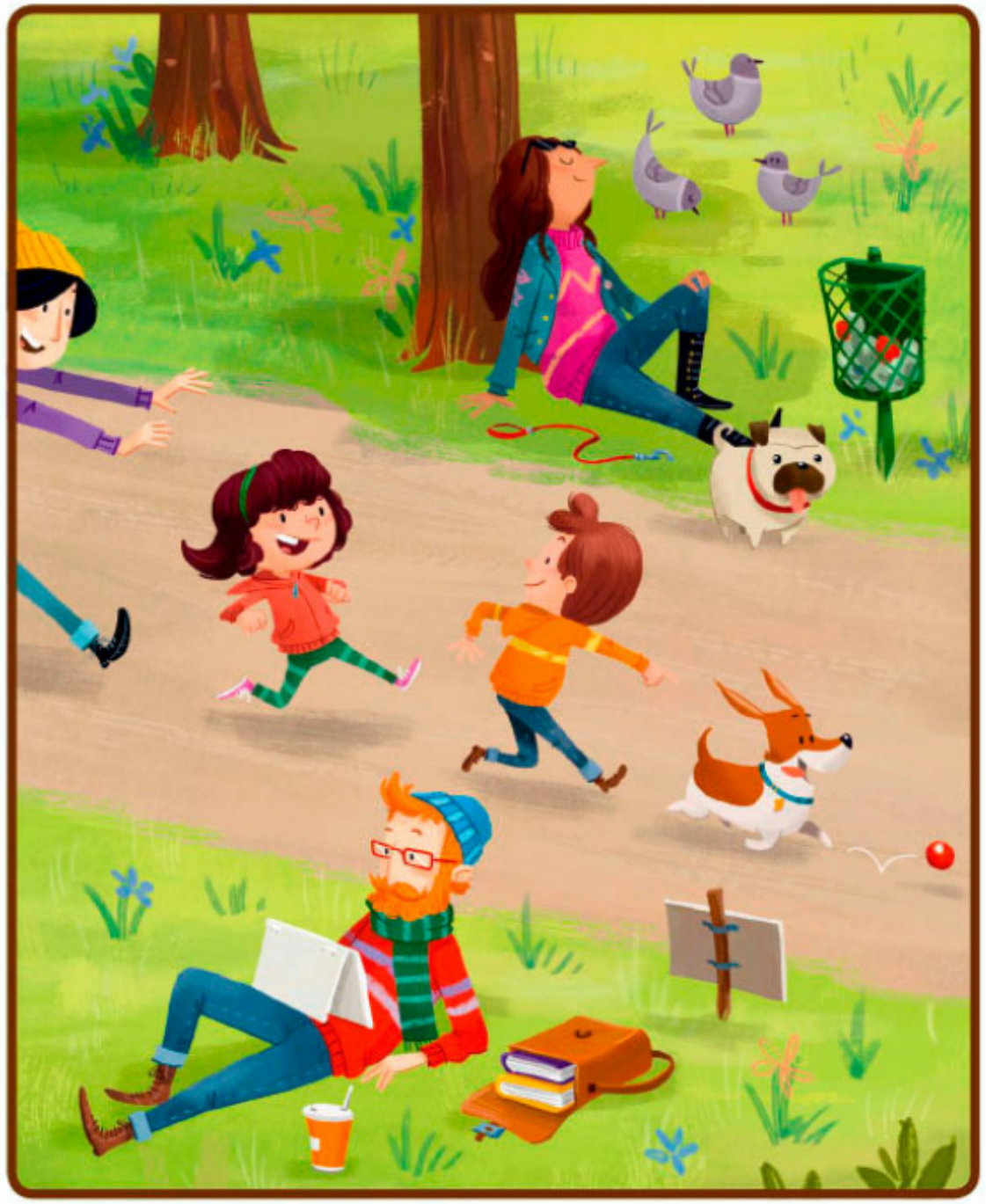

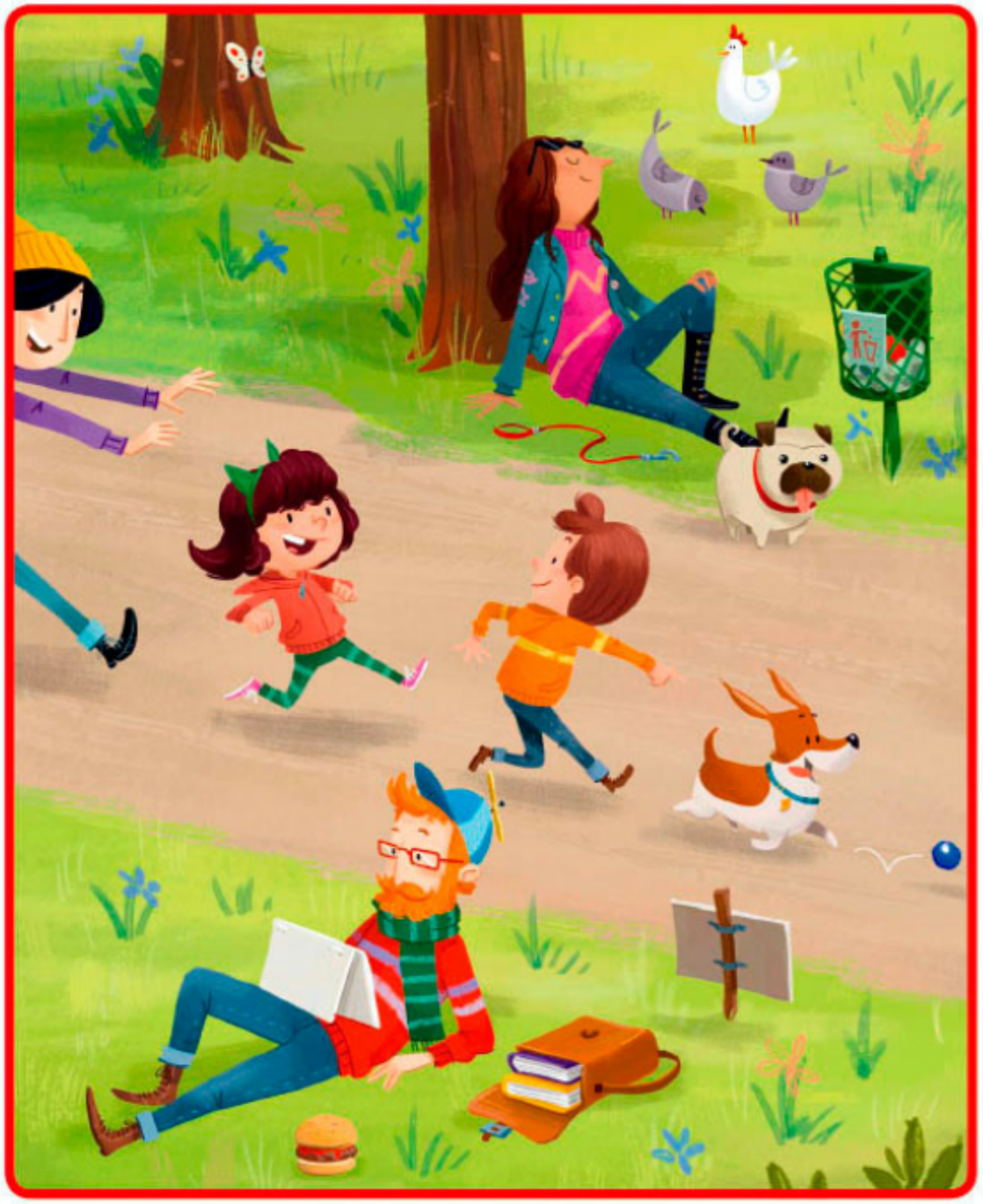

Rodea las siete diferencias en la escena que tiene el marco de color rojo.

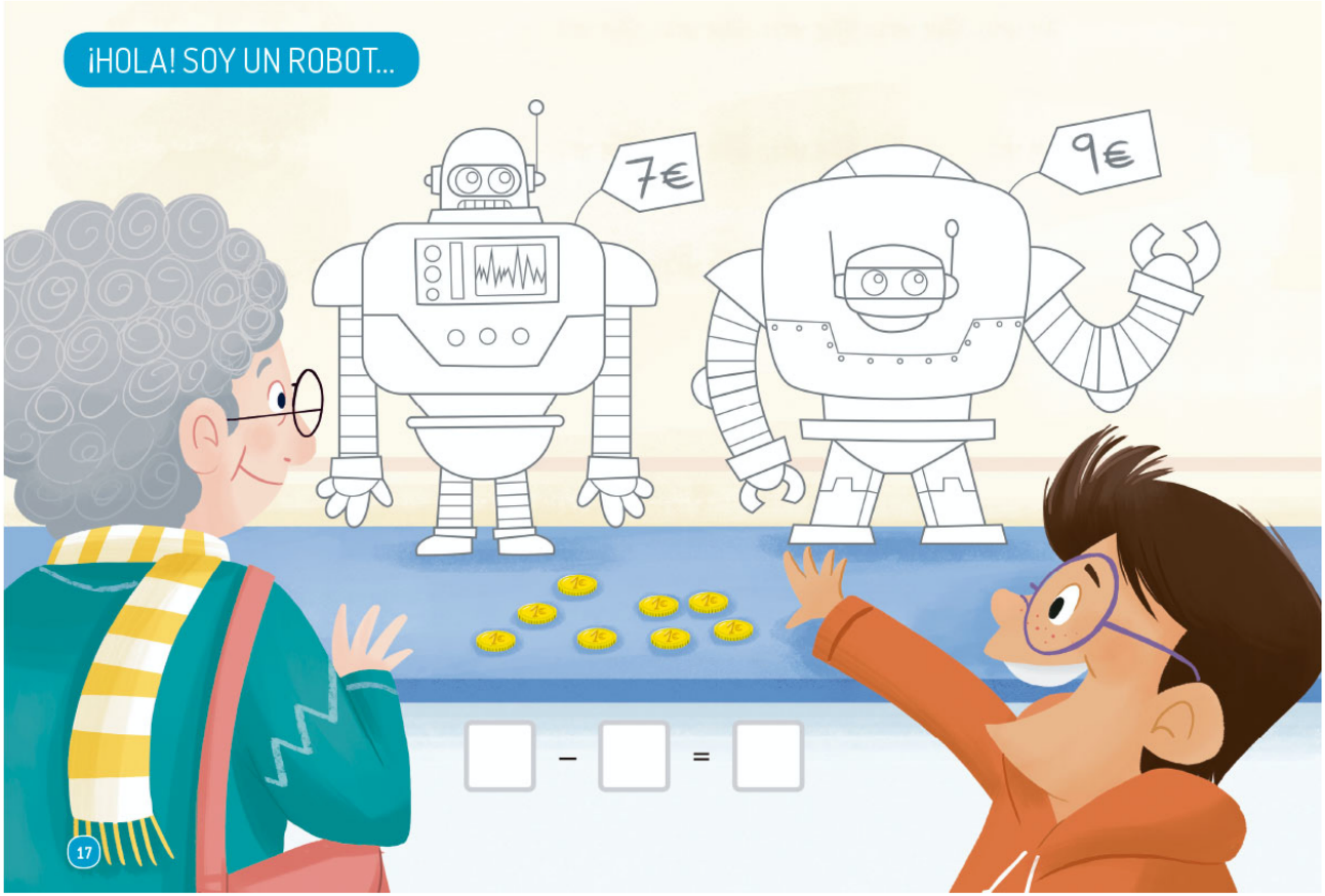

Colorea el robot que el niño puede comprar con el dinero que tiene. Si compra el robot, ¿cuánto dinero le sobra? Escribe y calcula.